








נכון או לא?





<p>נכון או לא?</p> 	<p>נכון או לא?</p> 	<p>נכון או לא?</p> <p>כל המשולשים זהים.</p> 	<p>נכון או לא?</p> <p>כל צורה בעלת 4 צלעות היא ריבוע.</p> 
<p>נכון או לא?</p> 	<p>נכון או לא?</p> 	<p>נכון או לא?</p> 	<p>נכון או לא?</p> 
<p>נכון או לא?</p> 	<p>נכון או לא?</p> 	<p>נכון או לא?</p> 	<p>נכון או לא?</p> 
<p>נכון או לא?</p> 	<p>נכון או לא?</p> 	<p>נכון או לא?</p> 	<p>נכון או לא?</p> 
<p>נכון או לא?</p> 	<p>נכון או לא?</p> 	<p>נכון או לא?</p> 	<p>נכון או לא?</p> 